Nom : _____ Date : _____

Les dizaines et les unités

Dans chaque encadré, écris le nombre de dizaines et d'unités qui sont représentées.

a)

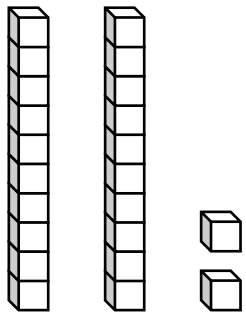

_____ dizaines + _____ unités

b)

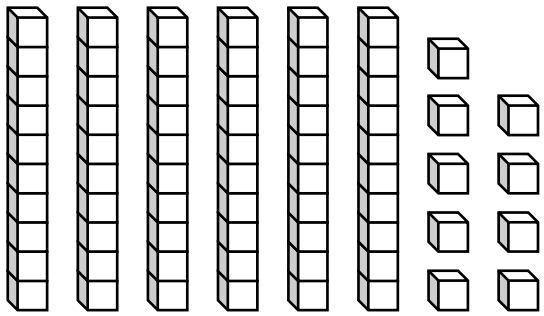

_____ dizaines + _____ unités

c)

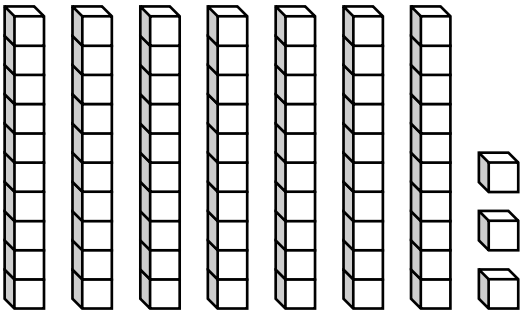

_____ dizaines + _____ unités

d)

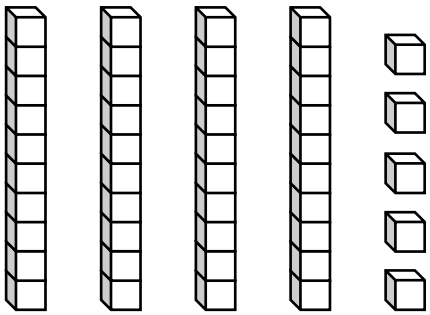

_____ dizaines + _____ unités

e)

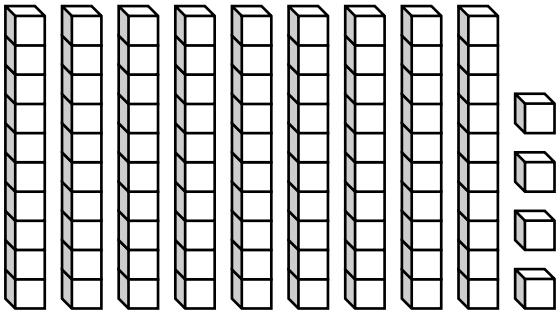

_____ dizaines + _____ unités

f)

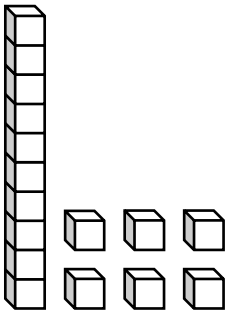

_____ dizaines + _____ unités

Nom : _____ Date : _____

Les dizaines et les unités

Dans chaque encadré, écris le nombre de dizaines et d'unités qui sont représentées.

a)

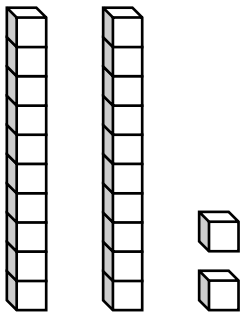

2 dizaines + 2 unités

b)

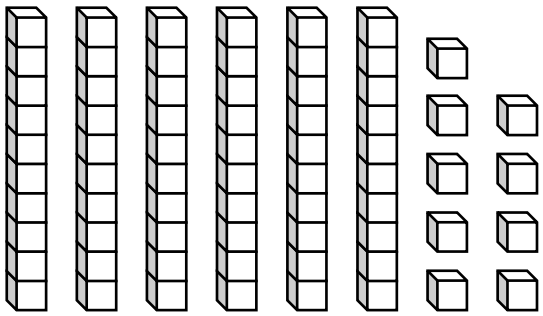

6 dizaines + 9 unités

c)

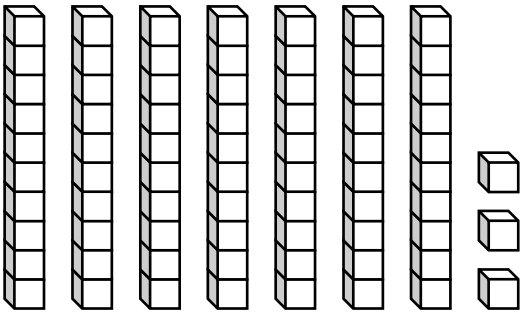

7 dizaines + 3 unités

d)

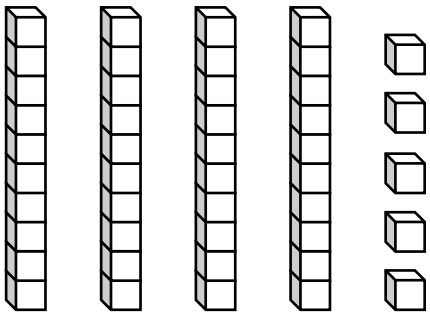

4 dizaines + 5 unités

e)

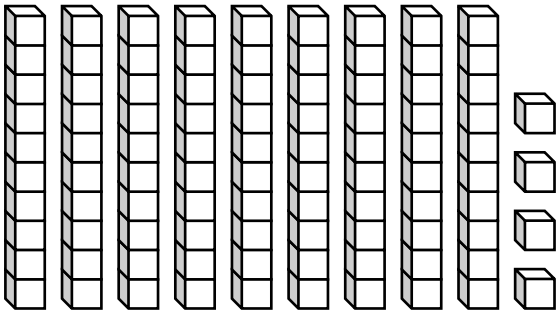

9 dizaines + 4 unités

f)

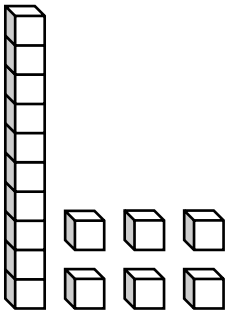

1 dizaines + 6 unités