Nom : _____ Date : _____

Les groupes de 10

Dans chaque encadré, trouve le nombre de groupes de 10 que tu peux faire.

a)

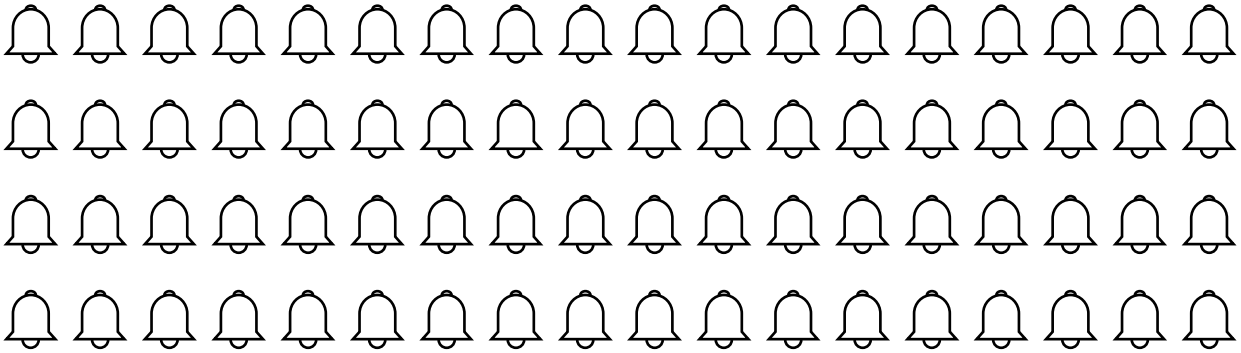

_____ groupes de 10

b)

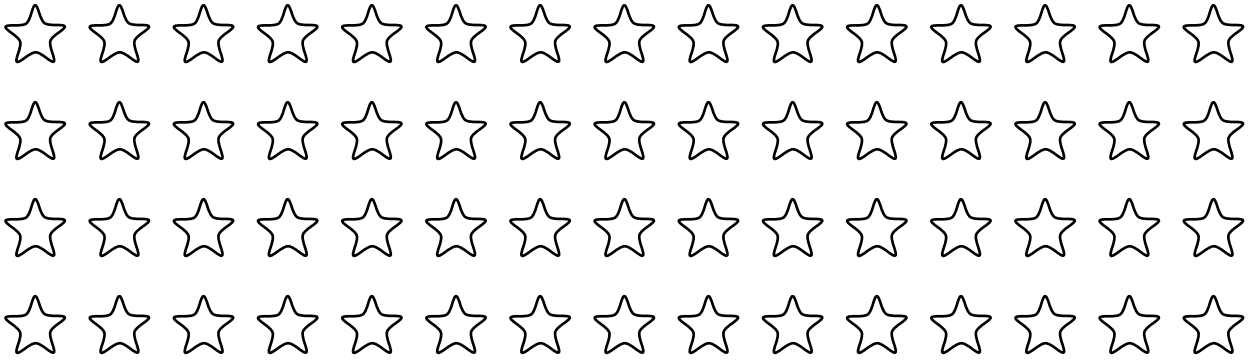

_____ groupes de 10

c)

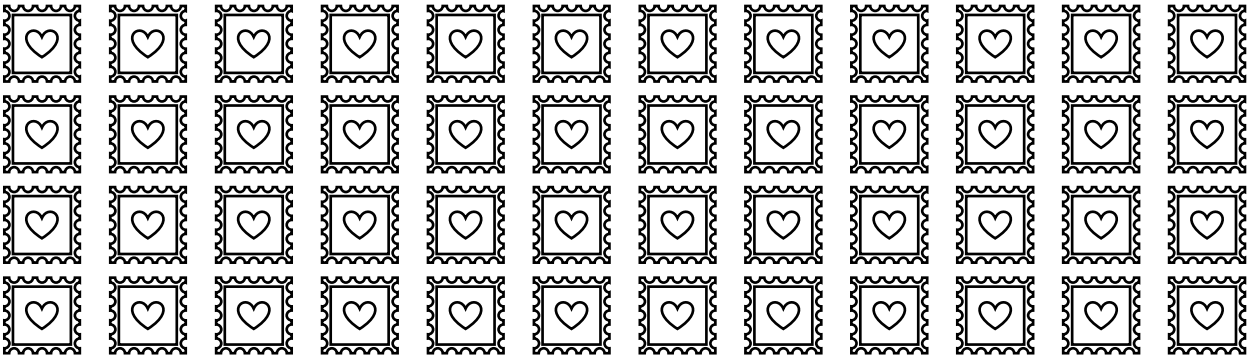

_____ groupes de 10